TEMA 4 - 5. LA CIRCUNFERENCIA

1.

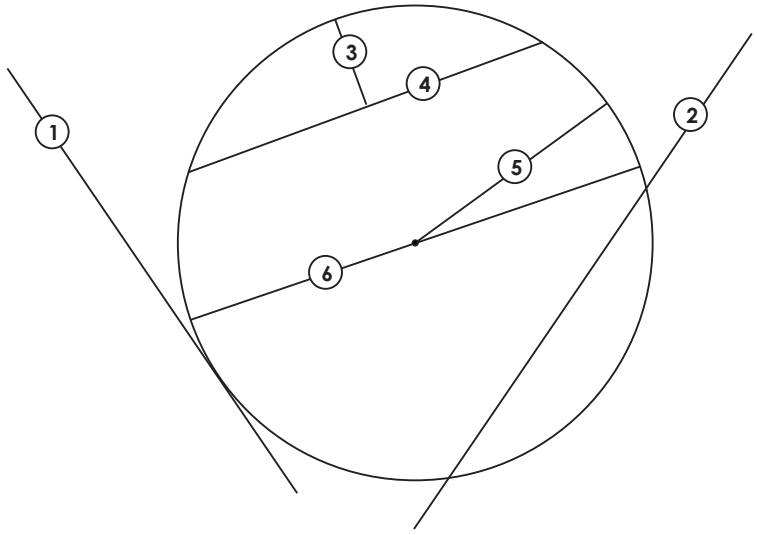

Enumera los siguientes elementos:

1 _____

2 _____

3 _____

4 _____

5 _____

6 _____

2.

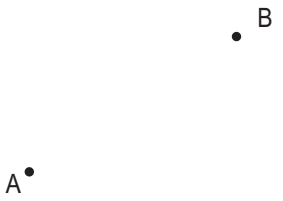

Dibuja una circunferencia de 30 mm de radio que pase por los puntos A y B

3.

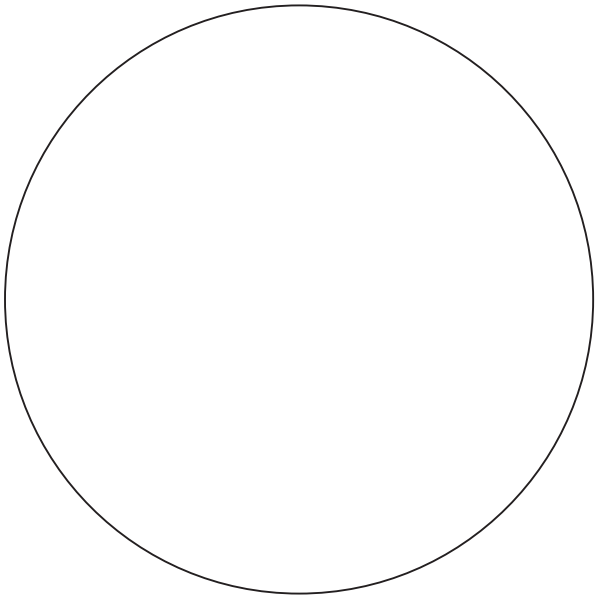

Halla el centro de la circunferencia dada. Razónalo

_____

_____

_____

TEMA 4 - 5. LA CIRCUNFERENCIA

1.

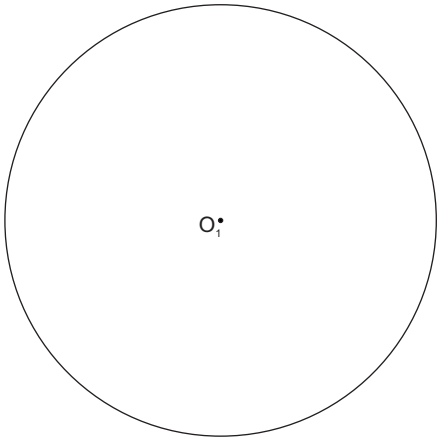

Dibuja una circunferencia tangente interior de 20 mm de radio. Indica el punto de tangencia.

2.

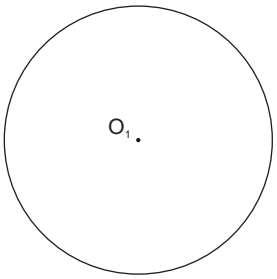

Dibuja una circunferencia concéntrica de 35mm de radio y otra secante de 23mm de radio.

3.

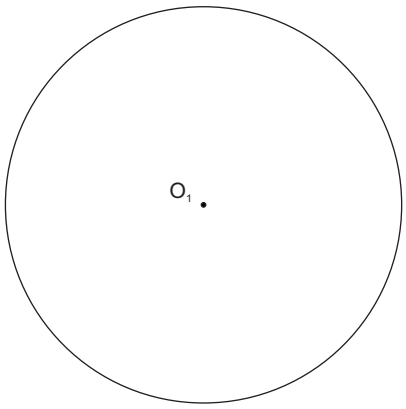

Dibuja una circunferencia de 27mm de radio a 35mm de distancia de la dada

4.

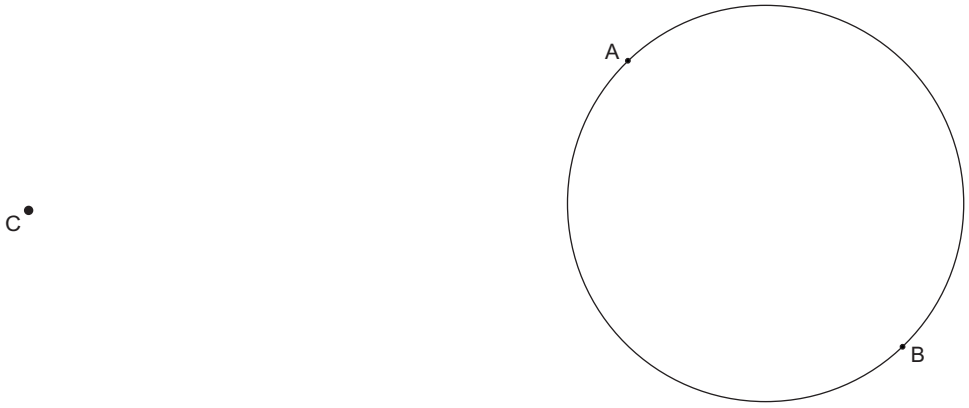

Halla la distancia entre el punto C y el centro de la circunferencia sabiendo que los puntos AB son los extremos del diámetro.

TEMA 4 - 6. DIVISIÓN DE LA CIRCUNFERENCIA EN PARTES IGUALES

4. Divide las circunferencias dadas en:

3 partes iguales

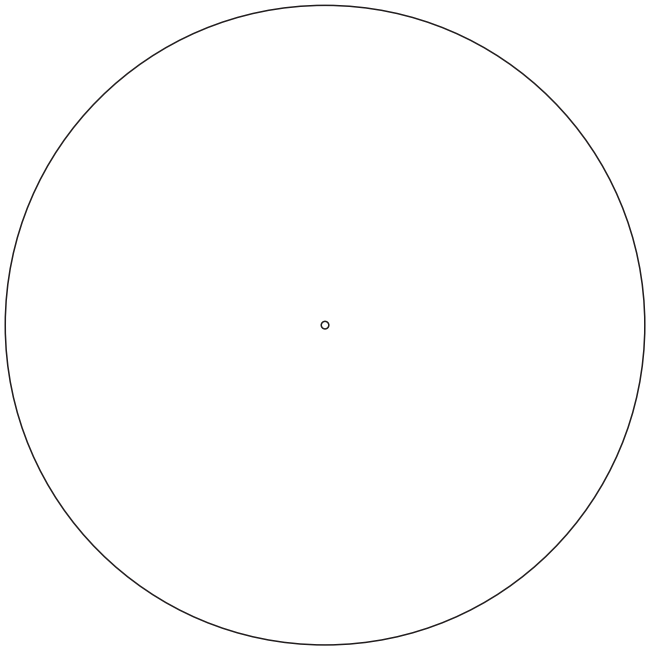

6 partes iguales

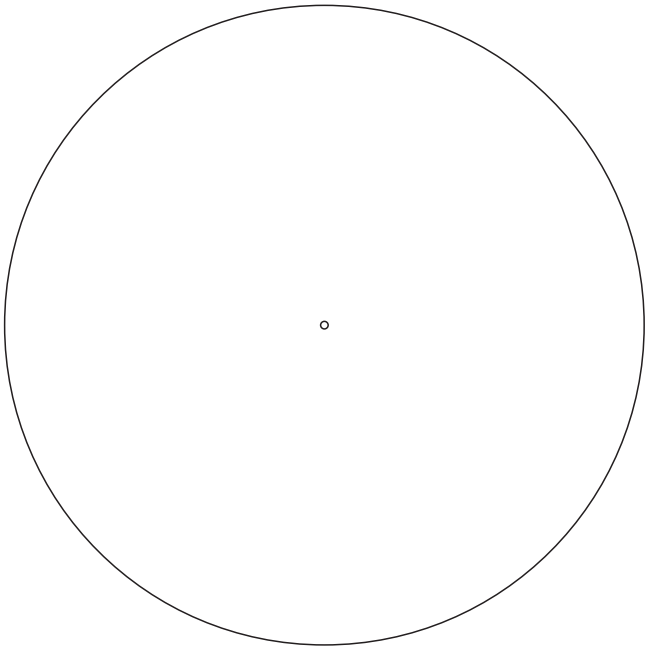

4 partes iguales

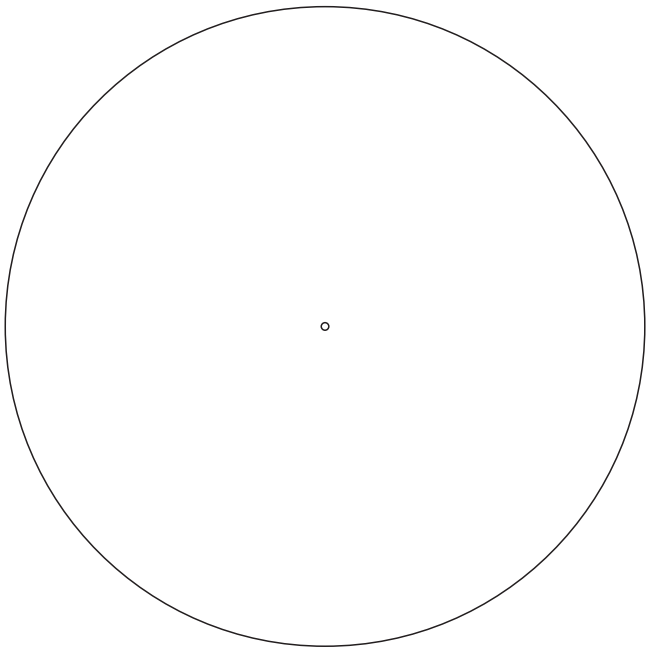

8 partes iguales

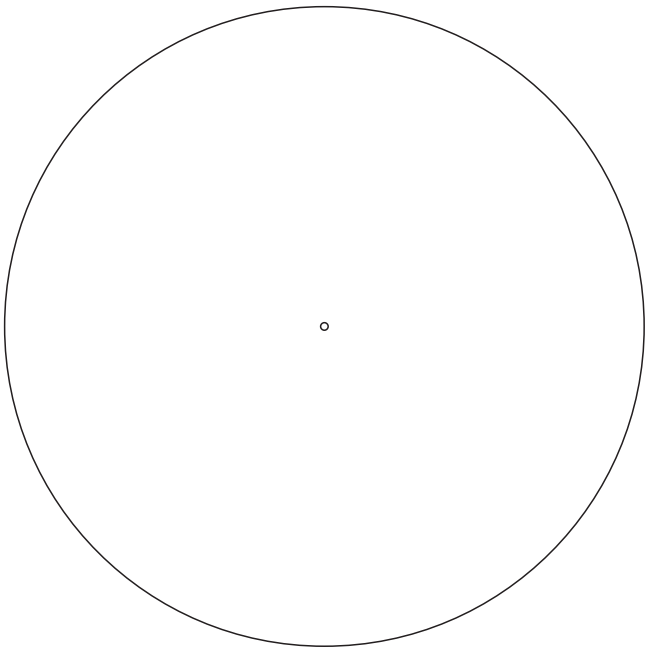